Nội dung bài viết

1. Giải vở bài tập Toán lớp 1 Bài 39: Các số 11, 12, 13, 14, 15, 16 - Cánh Diều

Giải vở bài tập Toán lớp 1 Bài 39: Các số 11, 12, 13, 14, 15, 16 - Cánh Diều

Bài 1 Trang 4 Vở bài tập Toán lớp 1 Tập 2:

Điền số thích hợp vào ô trống

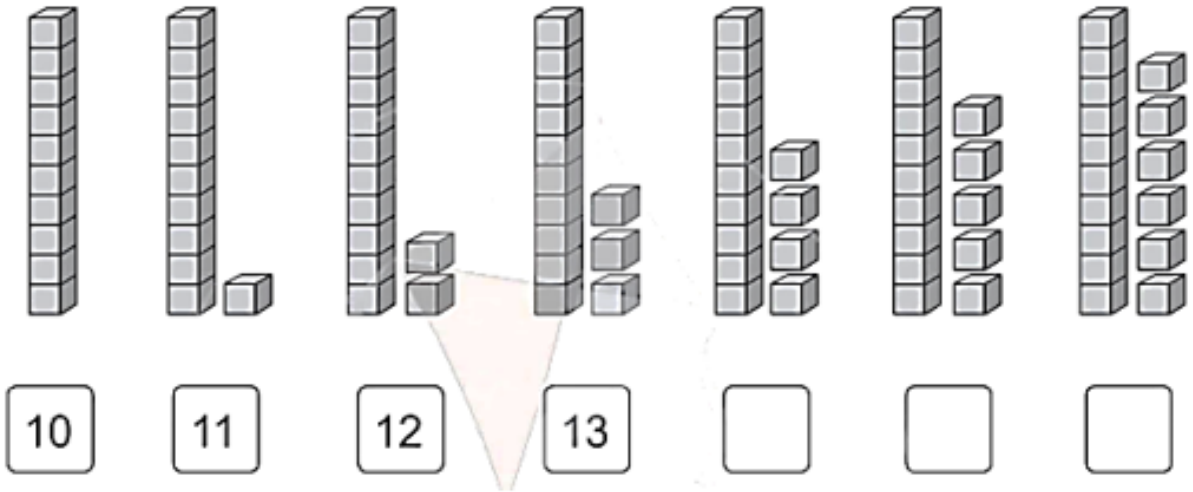

Lời giải

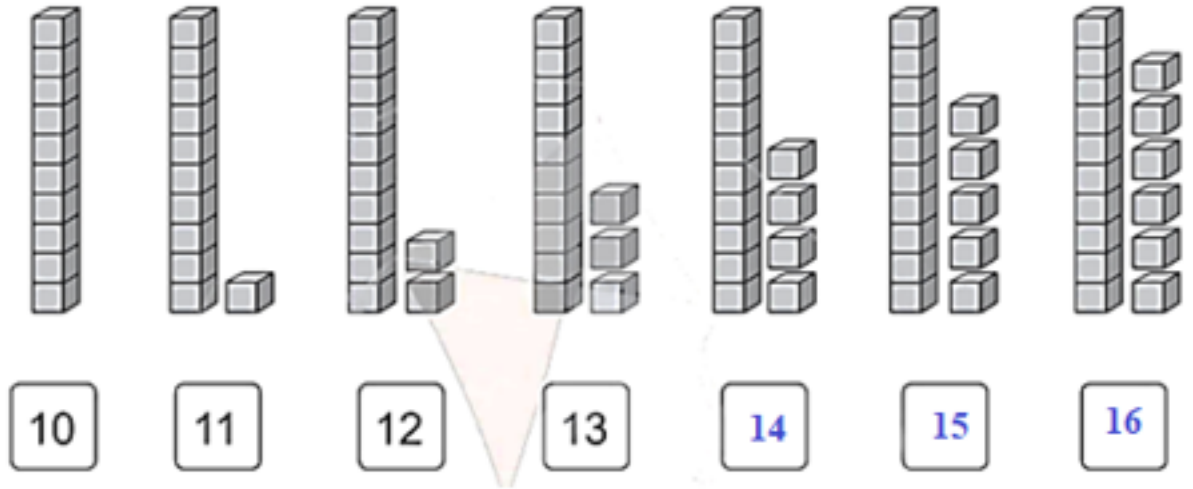

Bài 2 Trang 4 Vở bài tập Toán lớp 1 Tập 2:

Điền số thích hợp vào ô trống

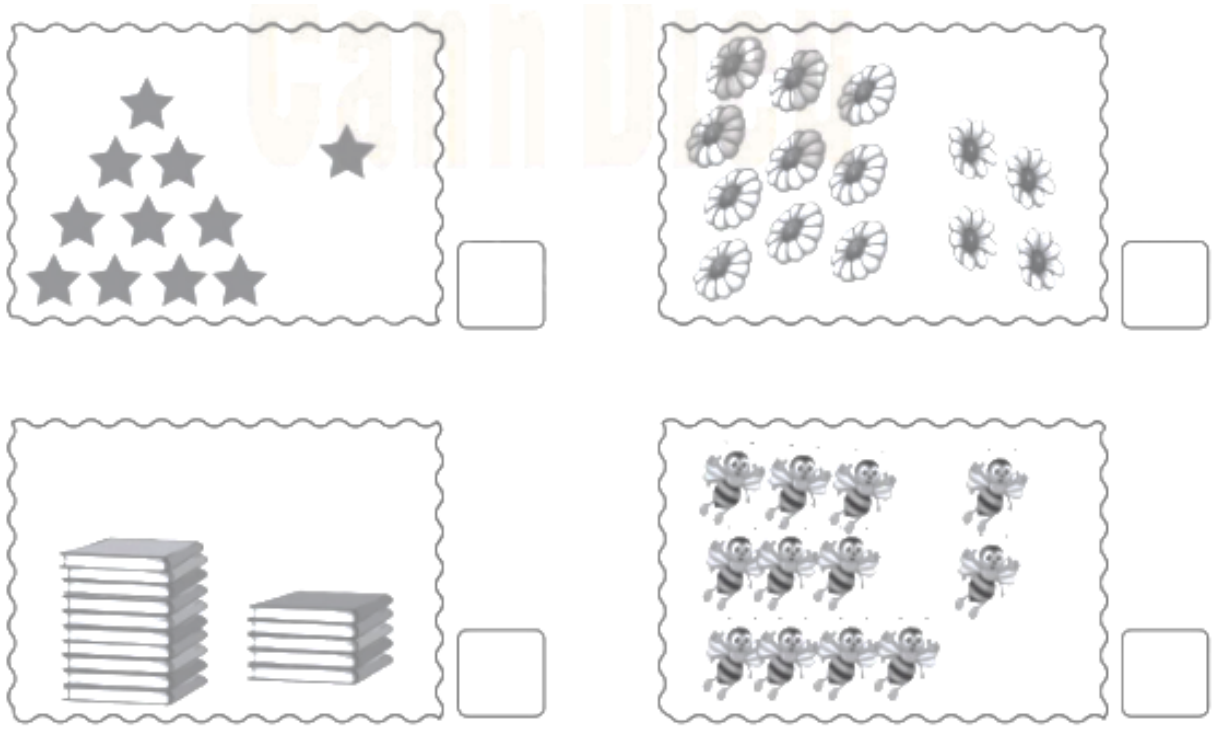

Lời giải

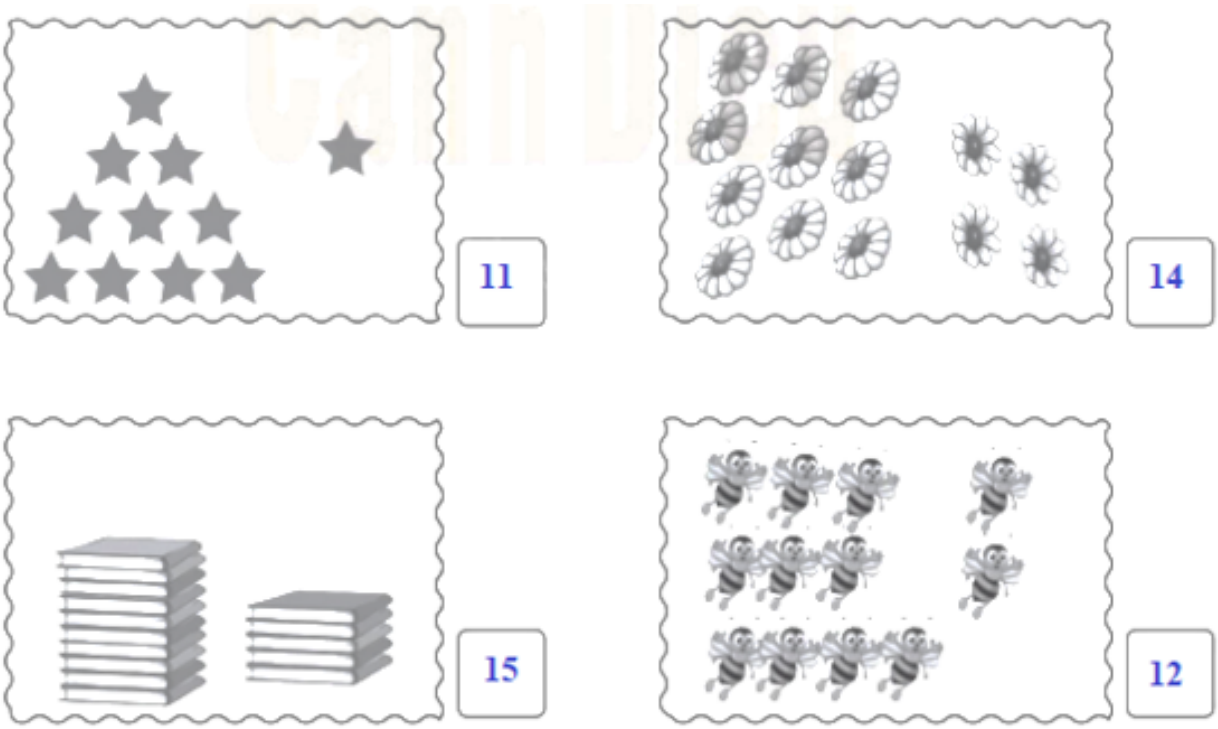

Bài 3 Trang 5 Vở bài tập Toán lớp 1 Tập 2:

Điền số thích hợp vào ô trống

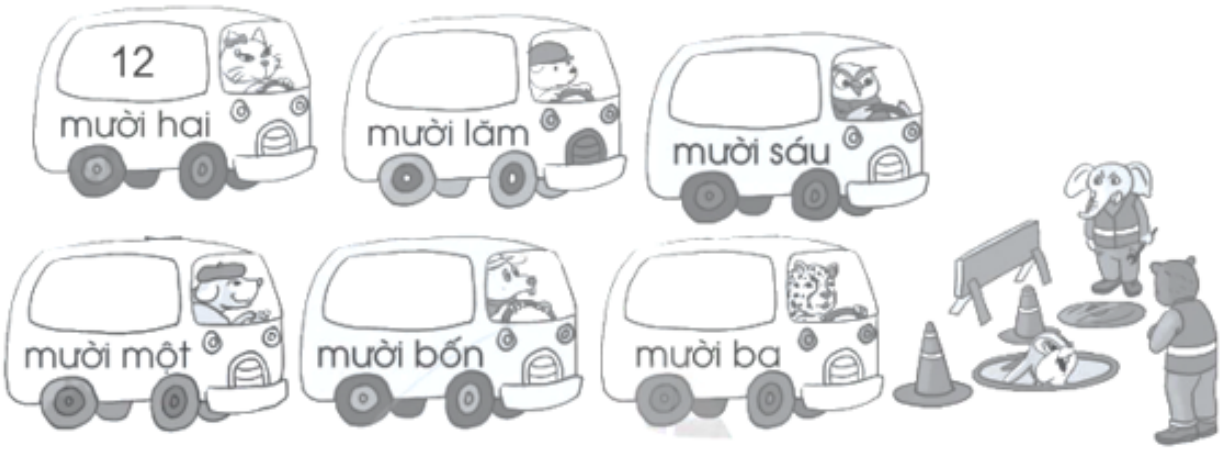

Lời giải

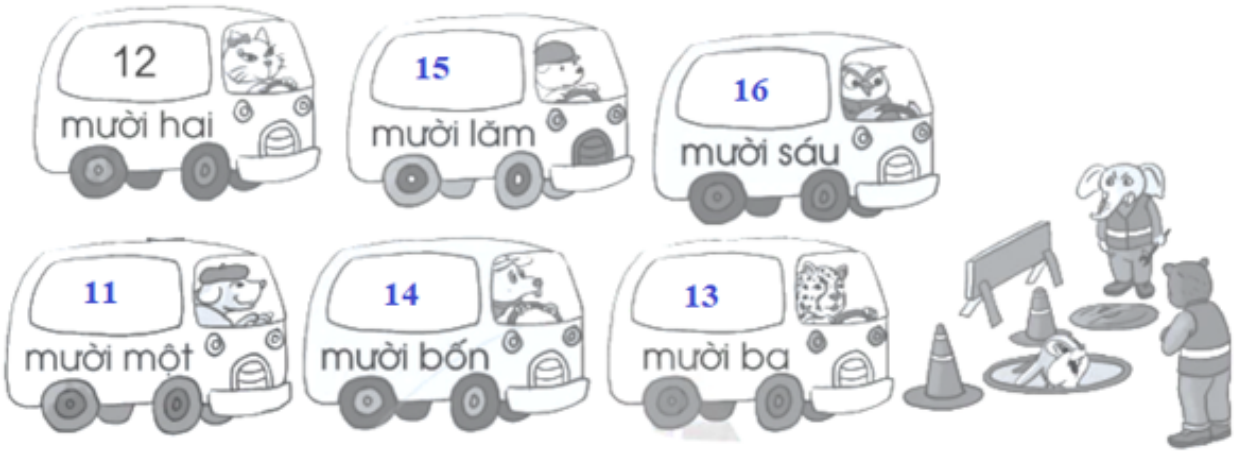

Bài 4 Trang 5 Vở bài tập Toán lớp 1 Tập 2:

Điền số thích hợp vào ô trống

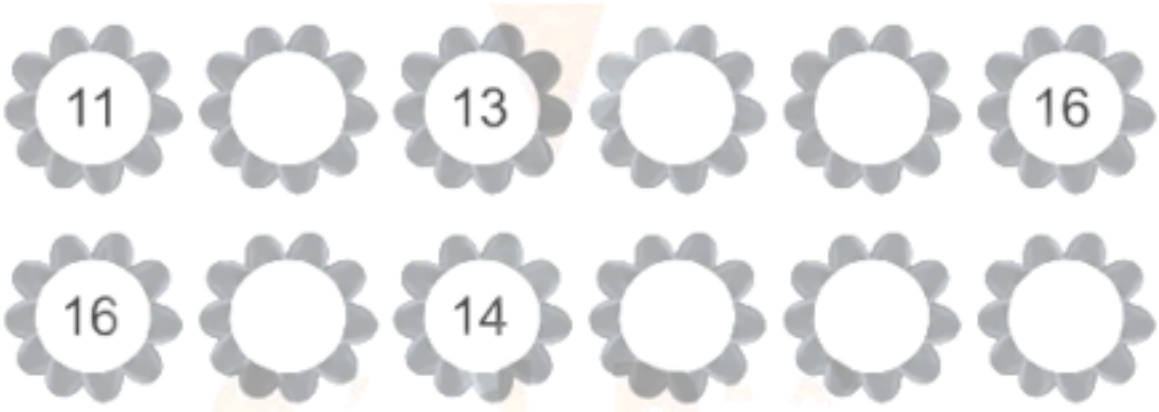

Lời giải

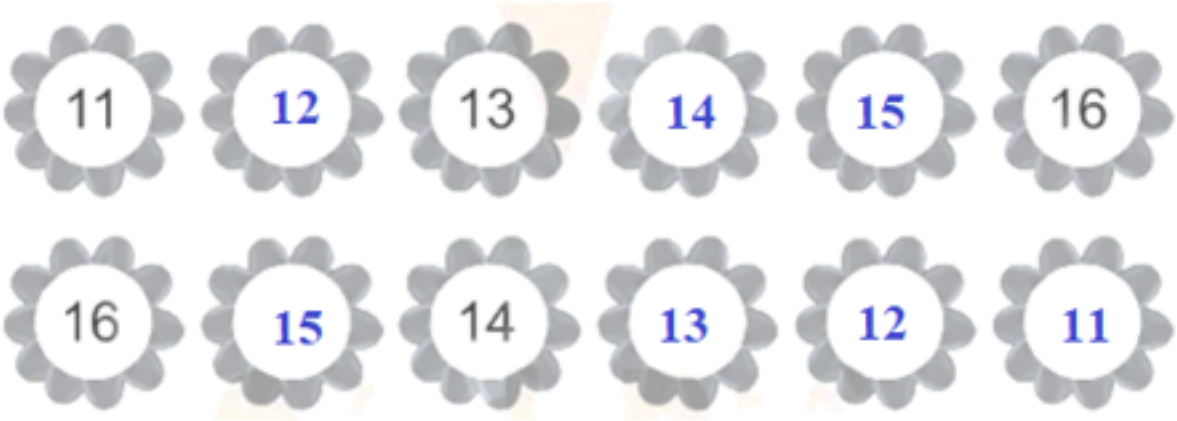

Bài 5 Trang 5 Vở bài tập Toán lớp 1 Tập 2:

Xem tranh rồi đếm số bánh mỗi loại.

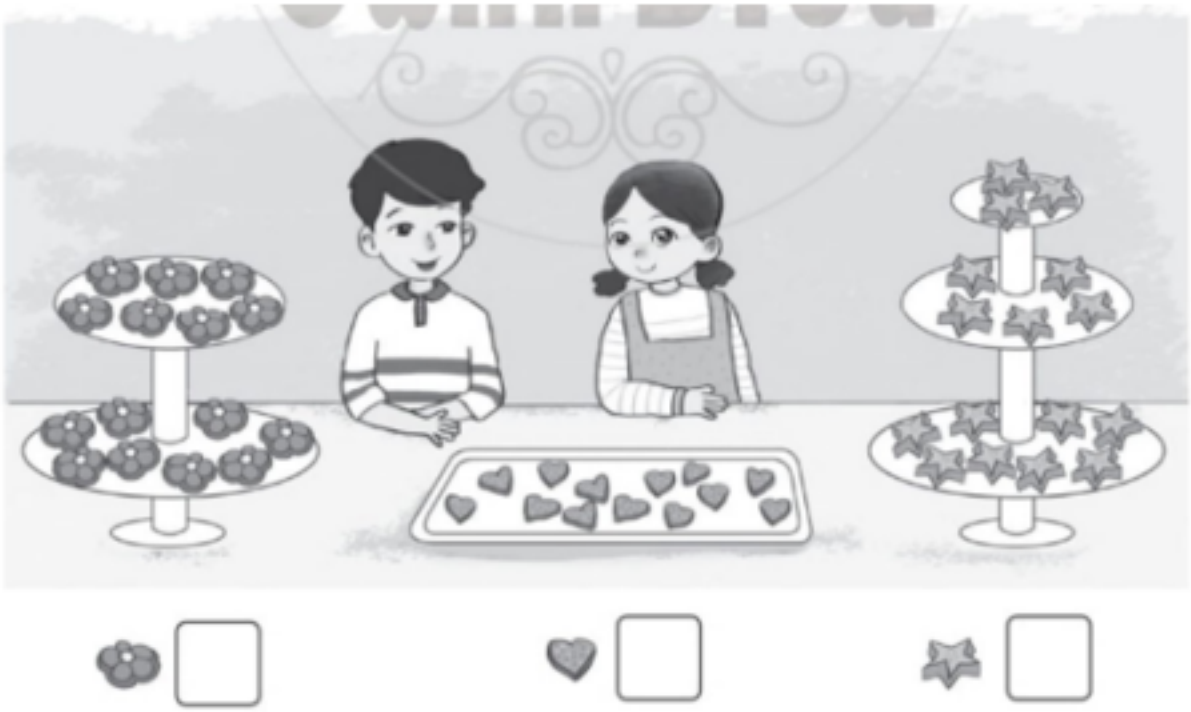

Lời giải

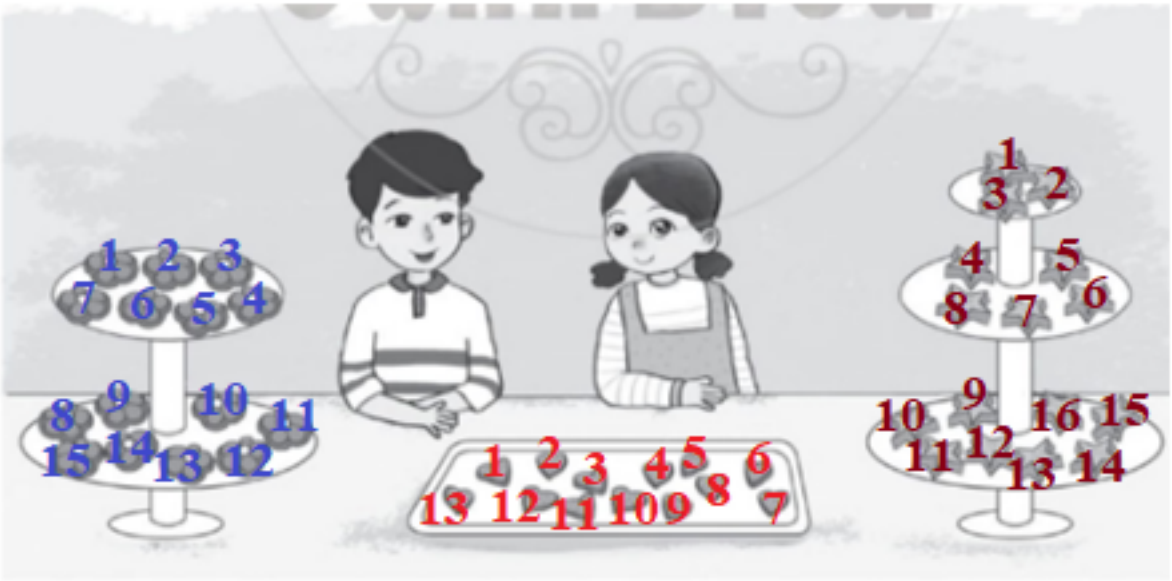
1 2 3 4 5 6 7 8 9 10 11 12 13 14 15
1 2 3 4 5 6 7 8 9 10 11 12 13
1 2 3 4 5 6 7 8 9 10 11 12 13 14 15 16

15 13 16